04

Gruda ou não ?

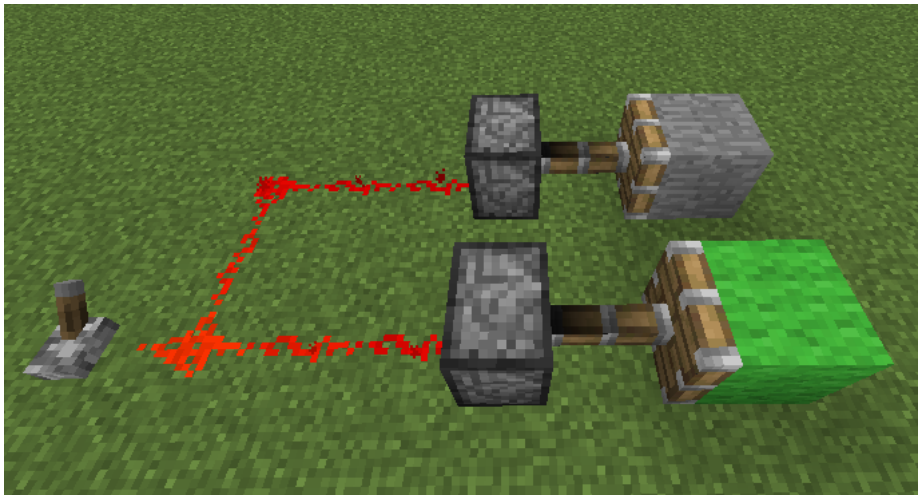

Considerando a situação abaixo, onde o **pistão de cima**, que empurrou a pedra é um **pistão normal** e o **de baixo**, que empurrou um bloco verde é um **sticky piston**.

Qual das opções abaixo vai mostrar como irá ficar o posicionamento correto das pedras após **desligarmos** a alavanca?

Selecione uma alternativa

A

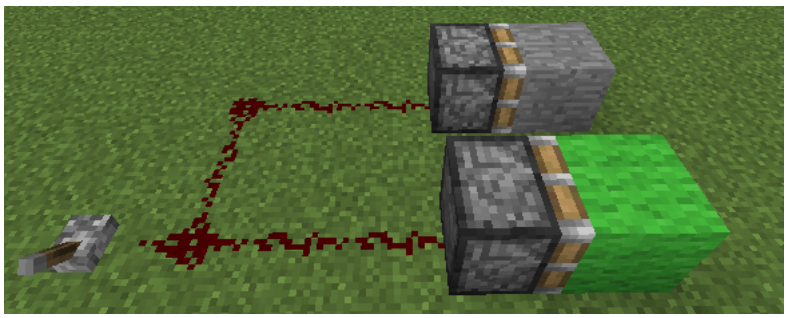

B

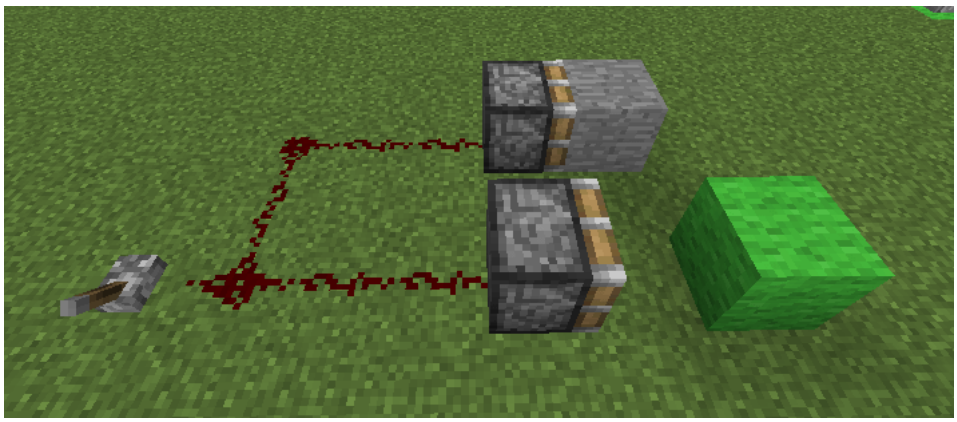

C

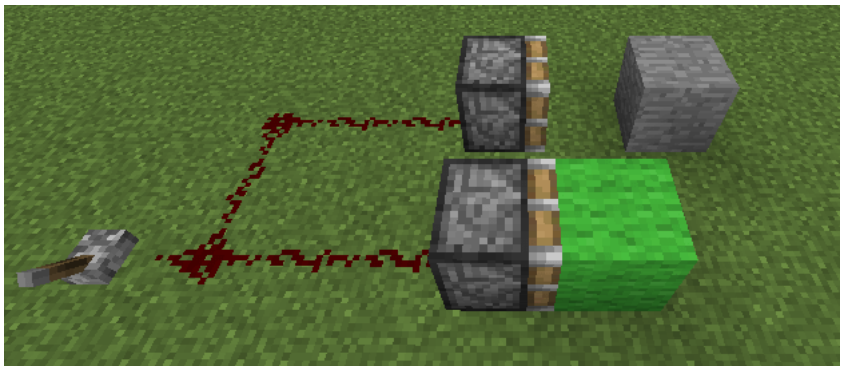

D

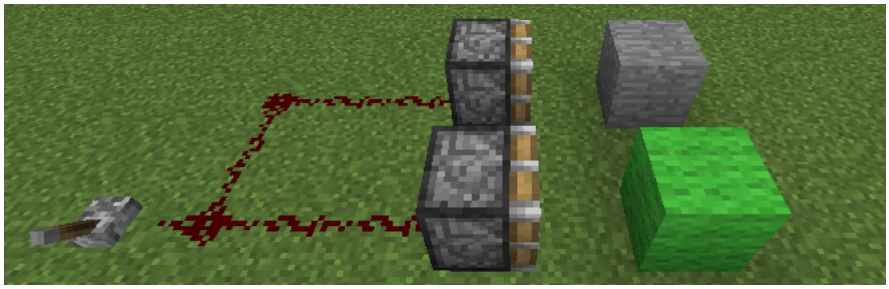